24-

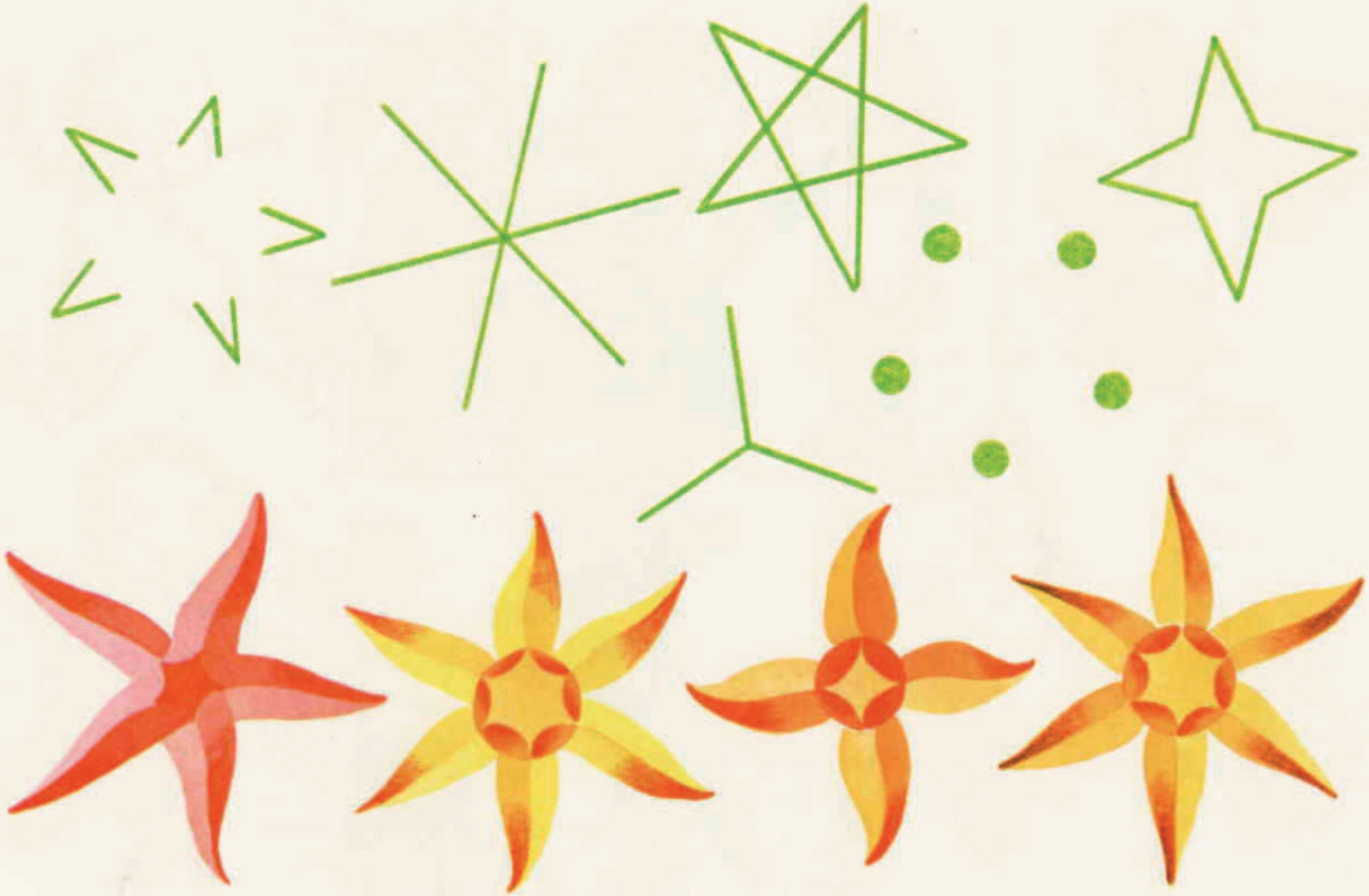

Unisci con una linea ogni stella agli schemi che la possono rappresentare. Prova a dire con parole che cosa hai riconosciuto in ogni schema.

25-

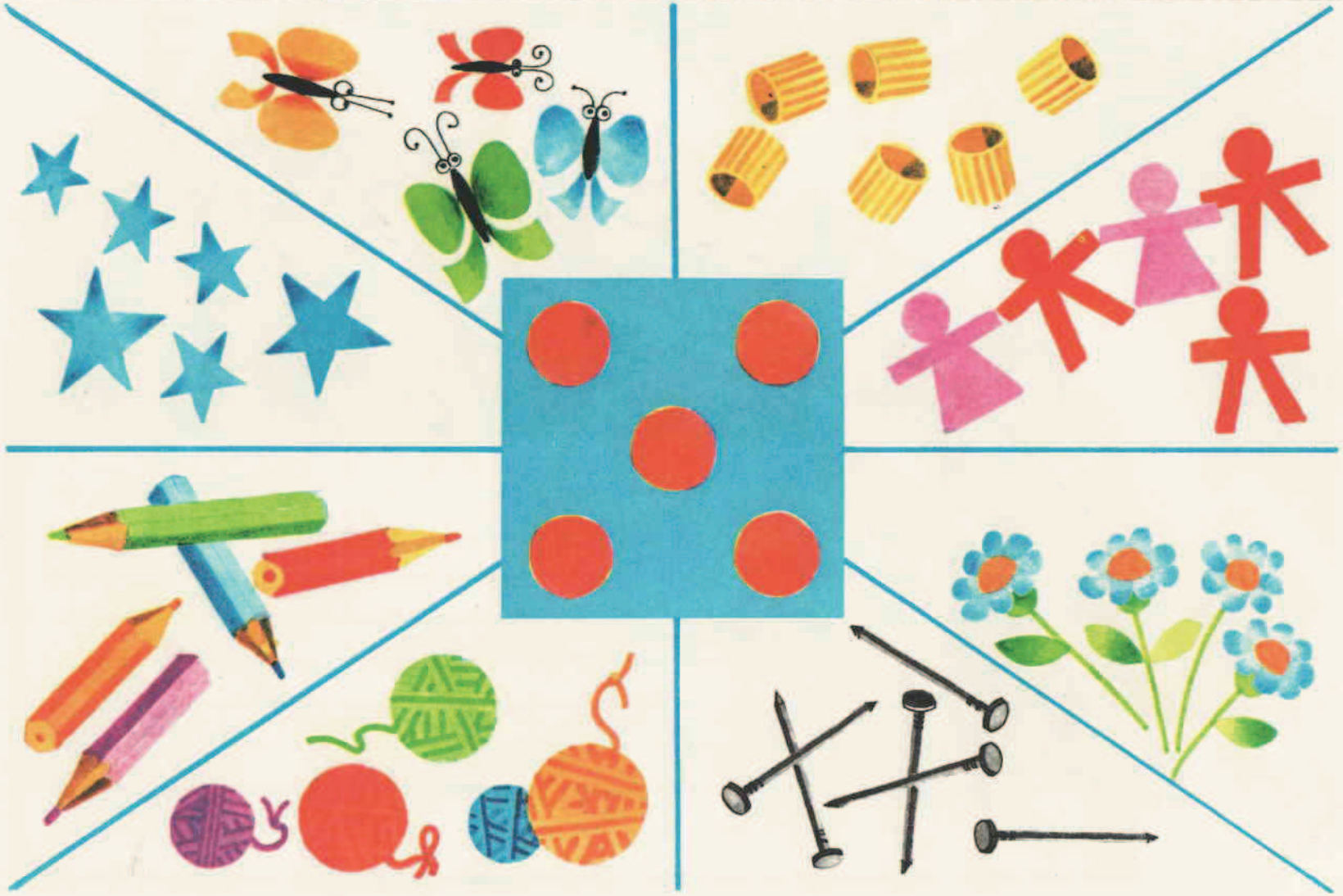

Quali mucchi di oggetti possono essere simbolizzati con il mucchio dei tondi al centro? Indicali con un segno e spiega perchè. Puoi unire con una linea gli elementi di ogni mucchio ai tondi della casella in mezzo. Dove ce ne è di più? Dove ce ne è di meno?

26-

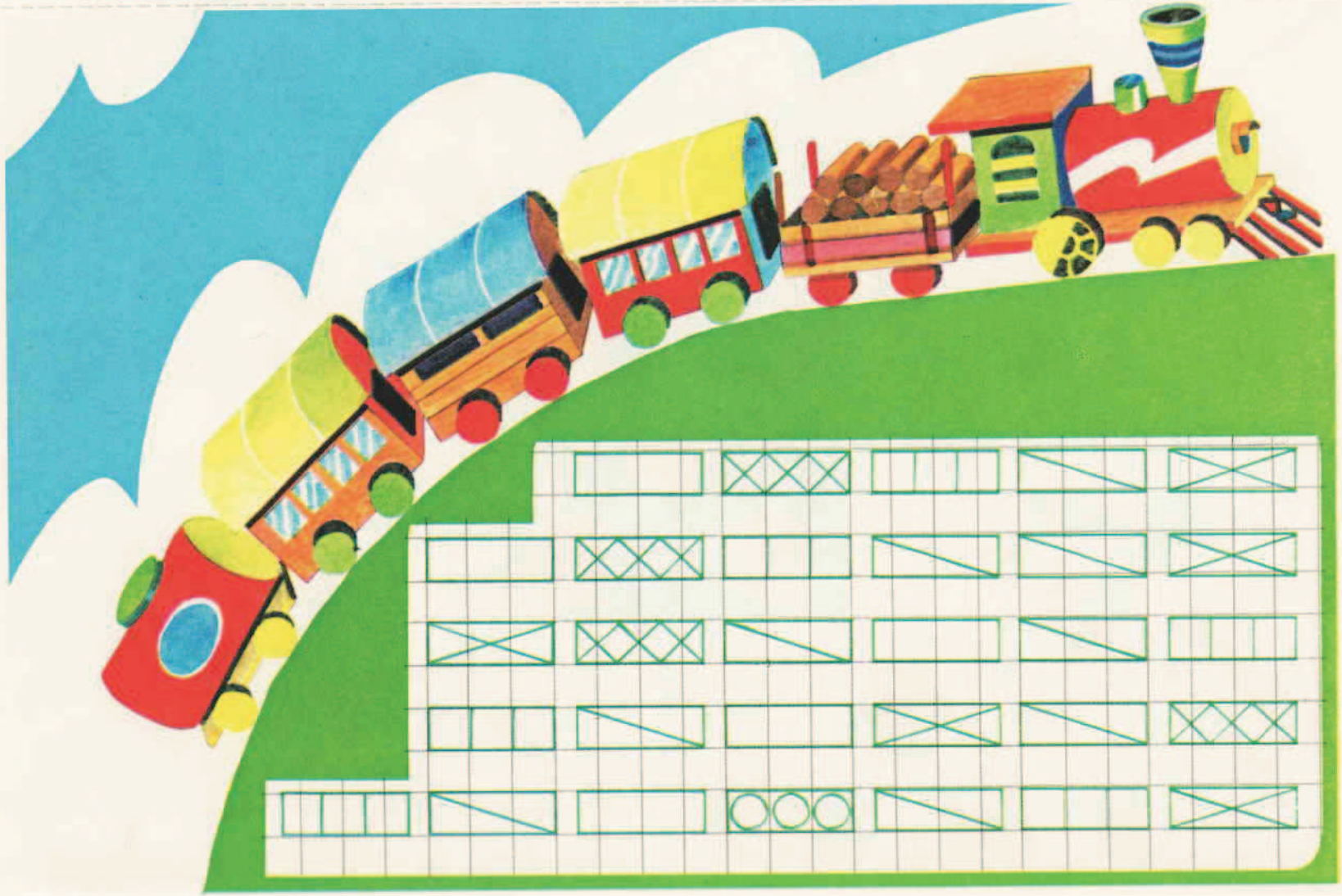

Unire insieme tav. 26 e 27. Ci sono due trenini con tanti vagoni: sono uguali o diversi? perchè? Nel riquadro, ogni tipo di vagone è indicato con un simbolo. Cerca per ogni trenino lo schema giusto; spiega cosa non va bene negli schemi sbagliati.

27-

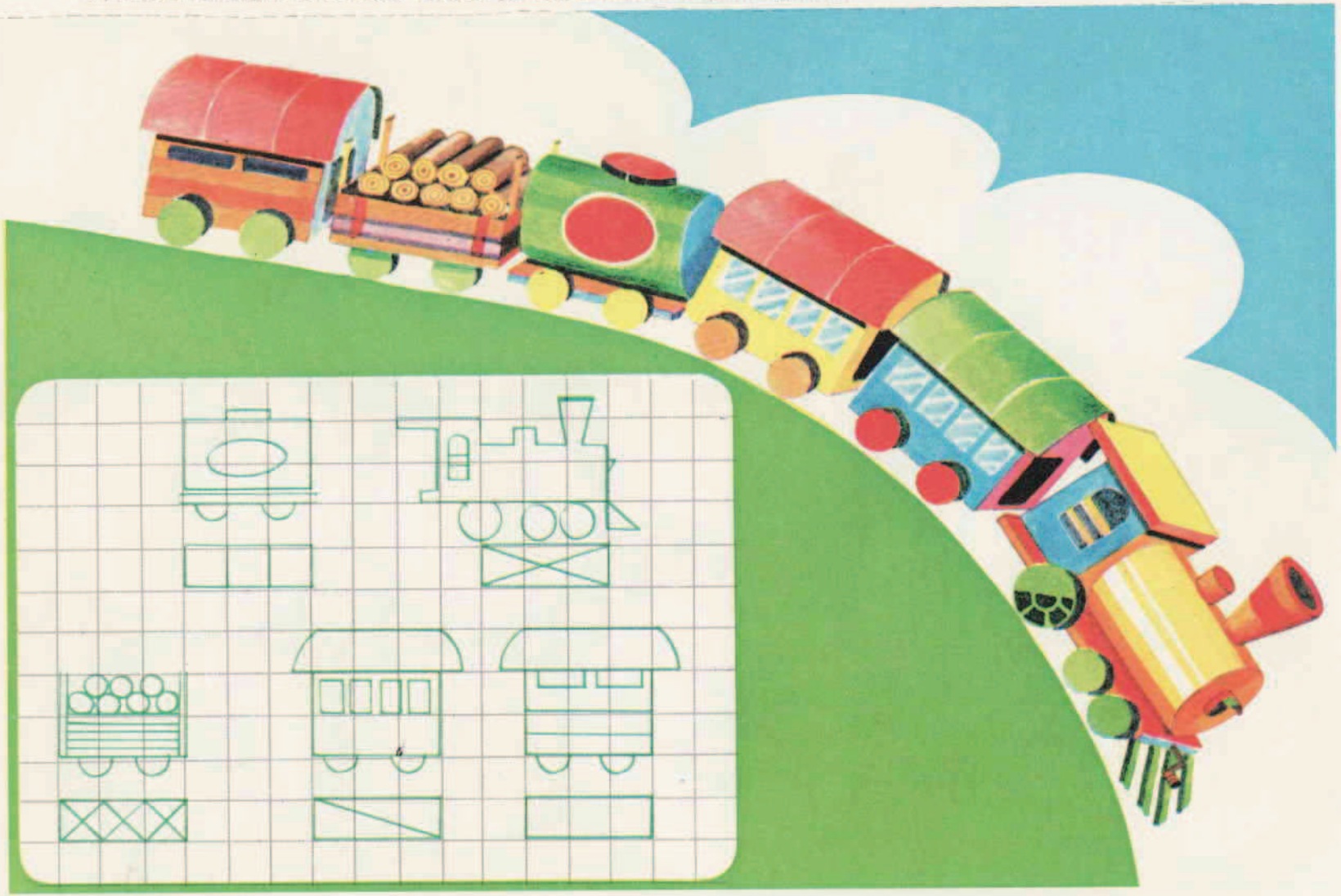

Un trenino e il suo schema vanno in verso opposto: quali sono? Disegna altri trenini con vagoni merci e viaggiatori, e prova a costruirne lo schema usando gli stessi simboli di queste pagine.

28-

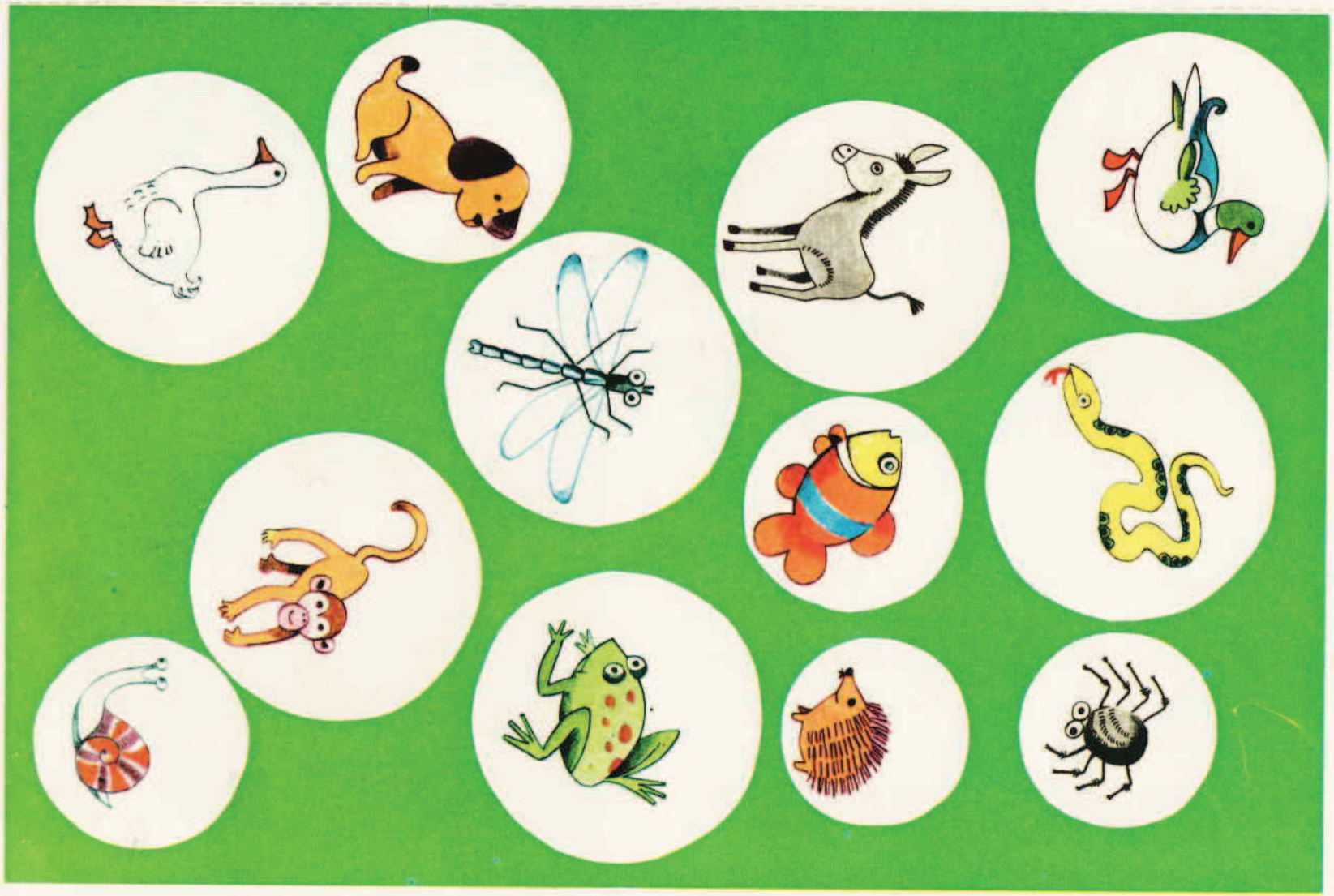

Segna in ogni cerchio tante palline quante sono le zampe dell'animale che vi è disegnato. Le zampe si vedono sempre tutte?