E' possibile versare tutta l'acqua

di questo bicchiere 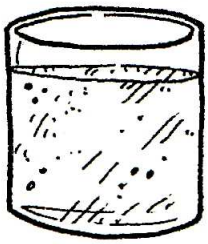 ..... in quest'altro? 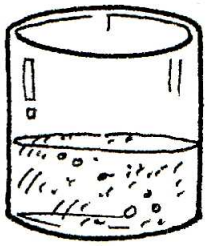

E di questo 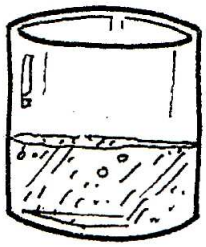 ..... in questo? 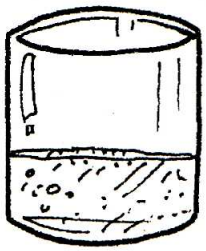

Una mela pesa più o meno di una patata?

L'arancia è più leggera o più pesante della mela?

Dopo aver risposto fai delle prove.

MELA — più pesante / più leggera / uguale — PATATA

ARANCIA — più pesante / più leggera / uguale — MELA

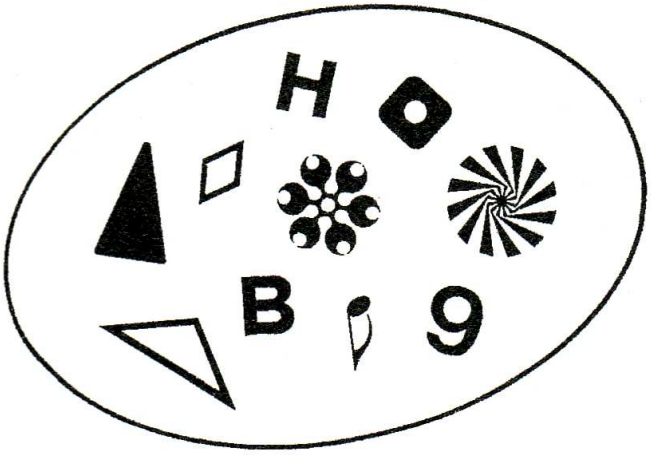

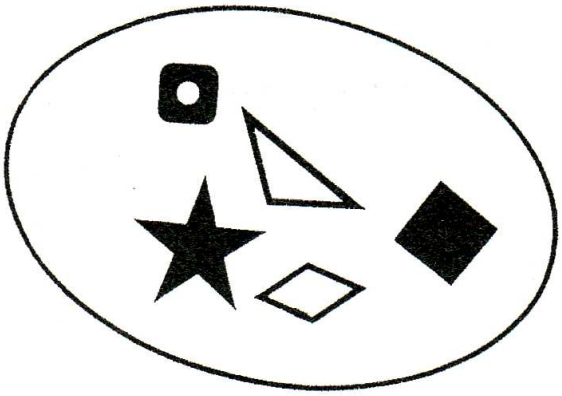

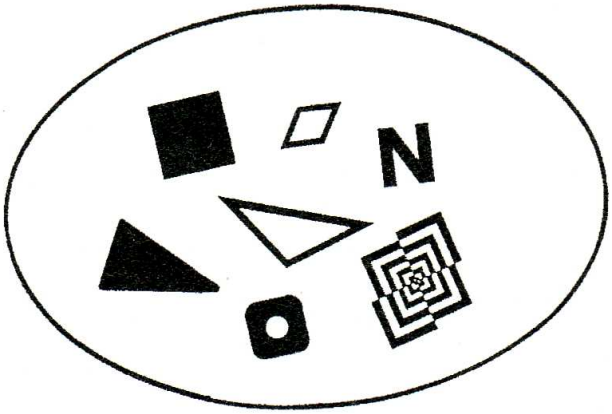

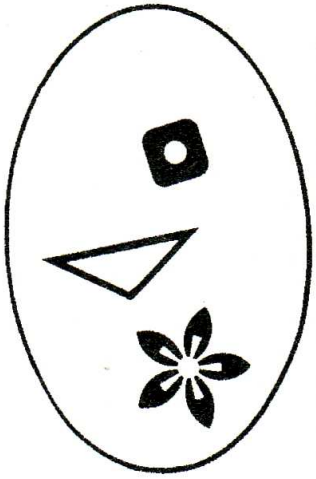

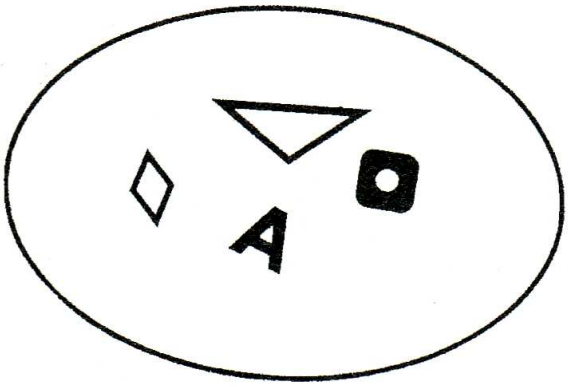

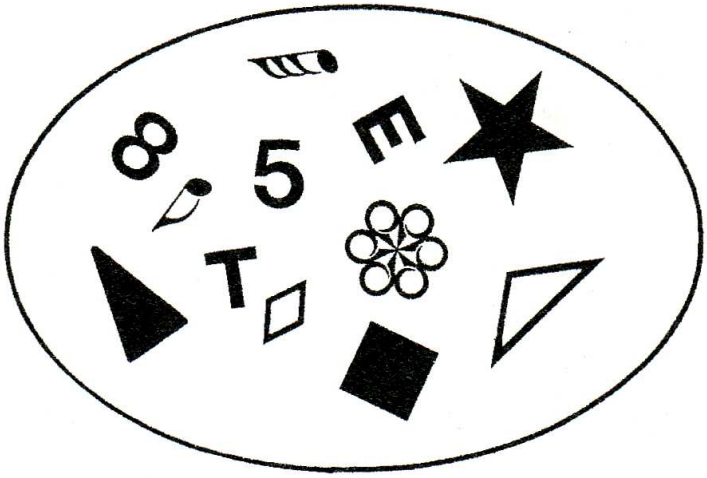

Quante sono le cose dentro ogni cerchio?
Fai una pallina per ogni cosa che è dentro un cerchio.

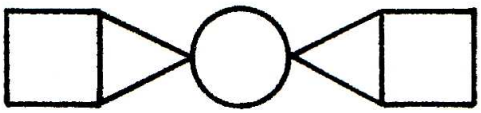

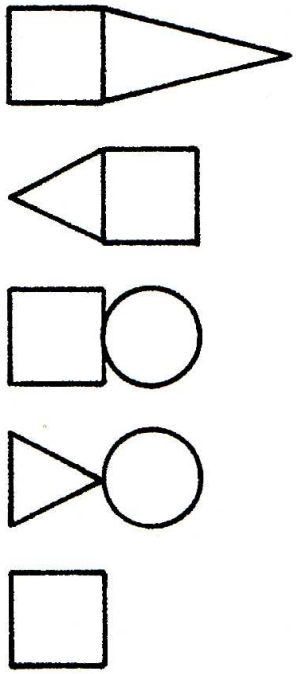

Quali pezzi prenderesti per rifare questa figura?

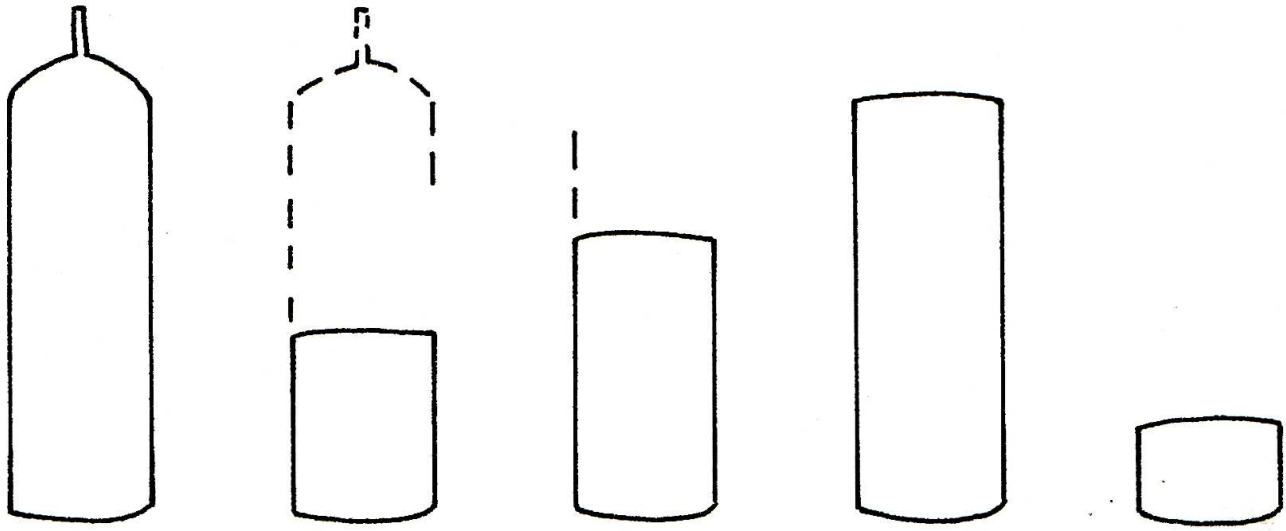

Disegna la parte della candela che è già bruciata. Quale ordine daresti a queste candele? Quale metteresti per prima? Quale per ultima?